PCILS

GEOGRAFIA

HUMANAS I

Programa de **Capacitação e Integração de Lideranças Sociais**

II – A Terra

Pedro Lauria

Realização:
PECEP pré-vestibular social

Patrocínio:
Rio PREFEITURA | INTEGRAÇÃO METROPOLITANA
integra.Rio

Do Universo ao Sistema Solar

Universo

- Pela sua expansão, acredita-se que ele tenha 13, 8 bilhões de anos.

- Hoje se apontam para cerca de 100 a 200 bilhões de galáxias no Universo Observável

Universo

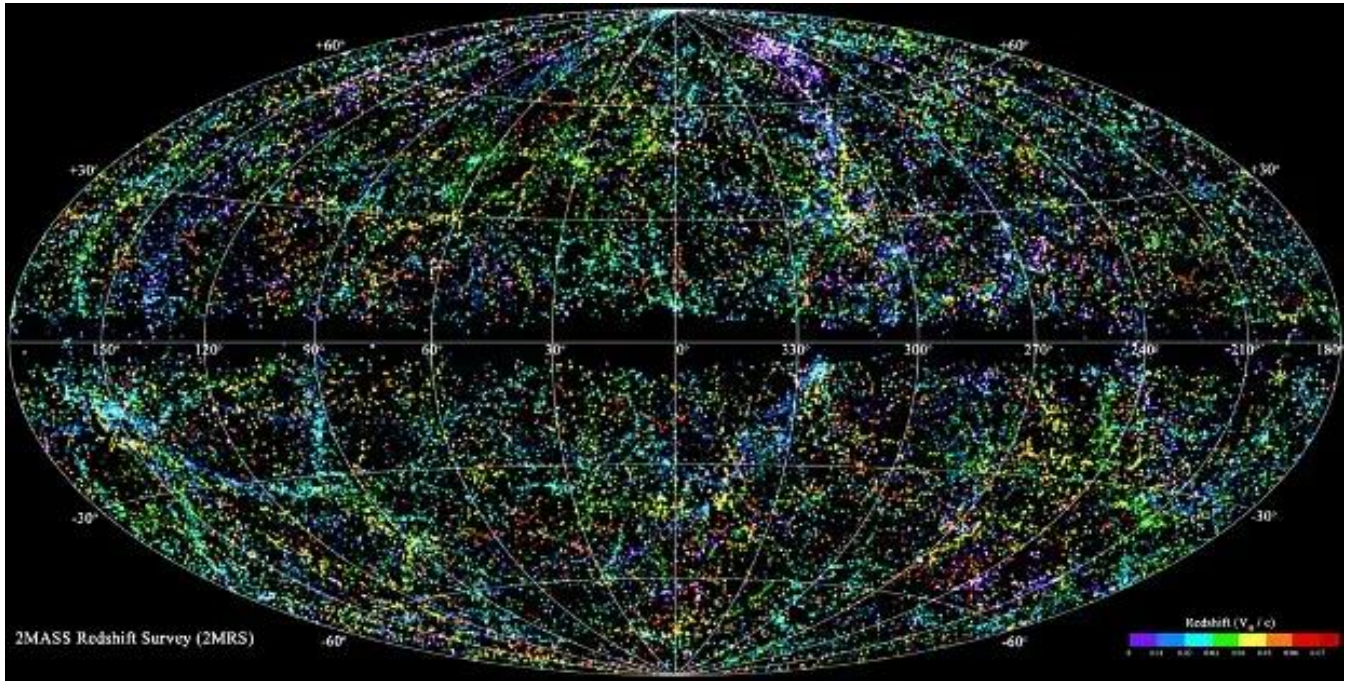

- Onde estamos?
- **Planeta Terra**
  - **Sistema Solar**
    - Nuvem de Oort
      - Braço de Órion
        - **Via Láctea**
          - **Grupo Local**
            - Superaglomerado de Virgem
              - **Universo Observável**

Via Láctea

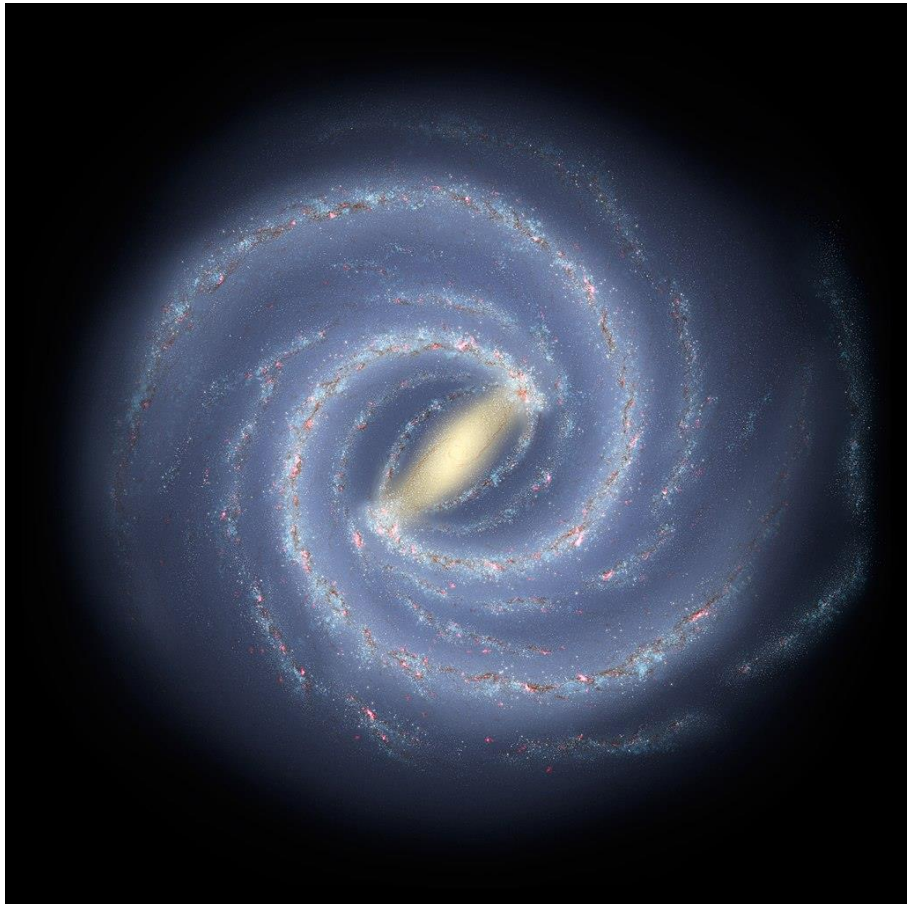

- A via láctea é uma entre trilhões de galáxias.

- Dentre cerca de 400 bilhões de estrelas, uma delas é o nosso Sol.

Sistema Solar

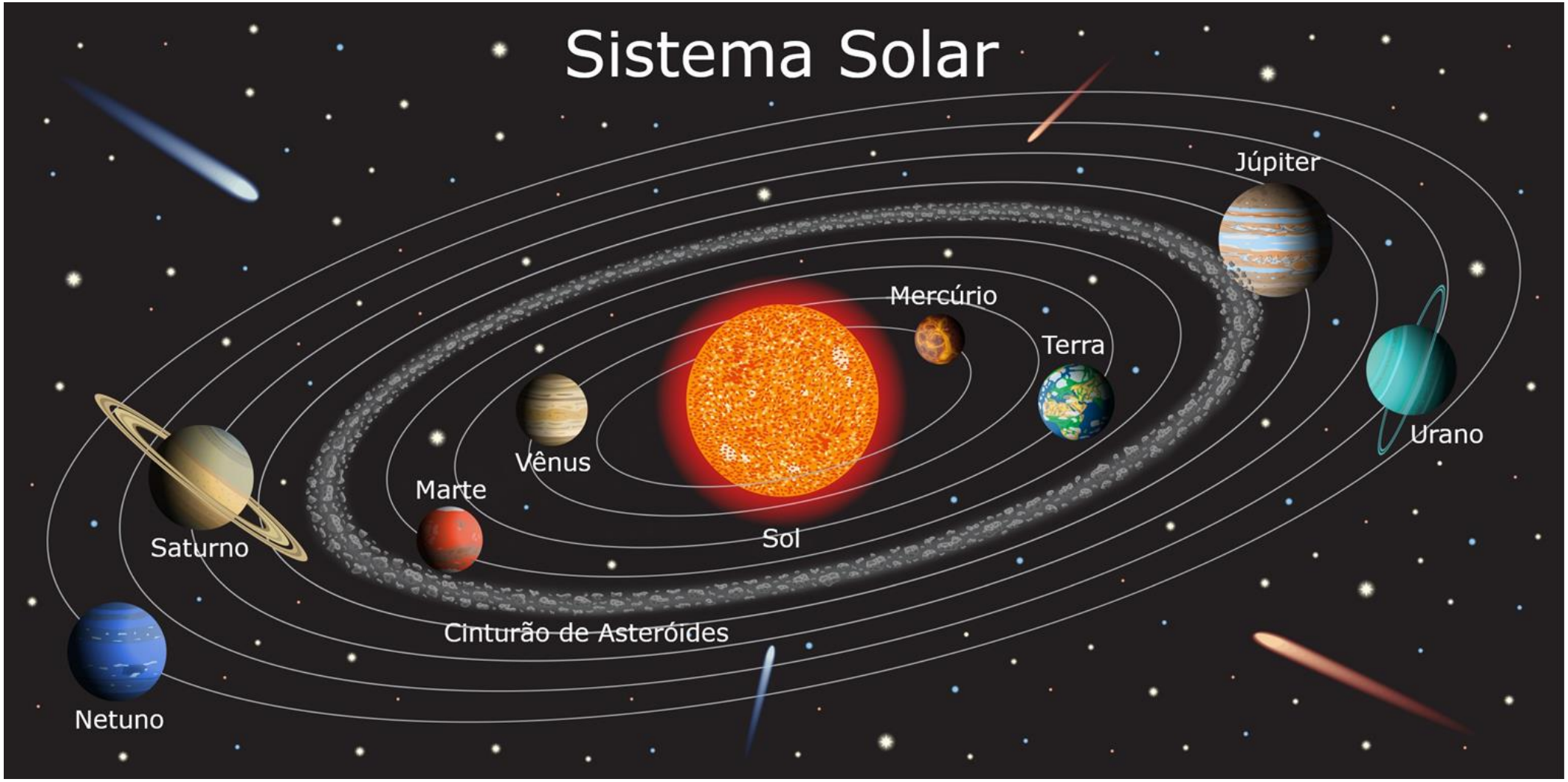

- Sistema que gravita ao entorno do nosso Sol.
- Composto de cinturões de asteróides, cometas, planetas anões.
- Seus principais corpos orbitantes no entanto, são oito planetas e seus satélites naturais. Quatro rochosos e quatro gigantes gasosos.

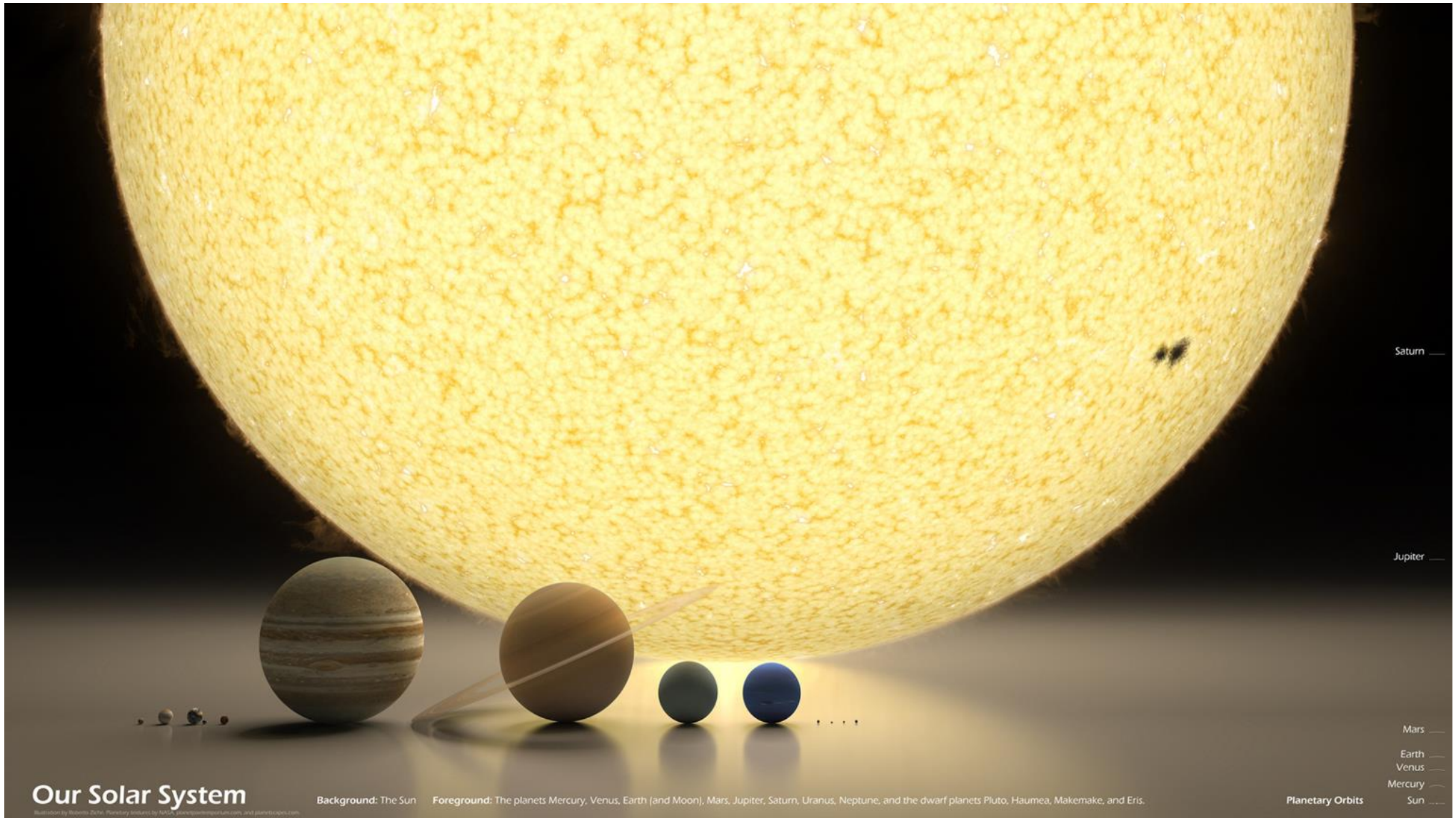

Sistema Solar
Júpiter
Mercúrio
Terra
Urano
Vênus
Marte
Sol
Saturno
Cinturão de Asteróides
Netuno

Saturn
Jupiter
Mars
Earth
Venus
Mercury
Sun
Our Solar System
Background: The Sun
Foreground: The planets Mercury, Venus, Earth (and Moon), Mars, Jupiter, Saturn, Uranus, Neptune, and the dwarf planets Pluto, Haumea, Makemake, and Eris.
Planetary Orbits

Terra

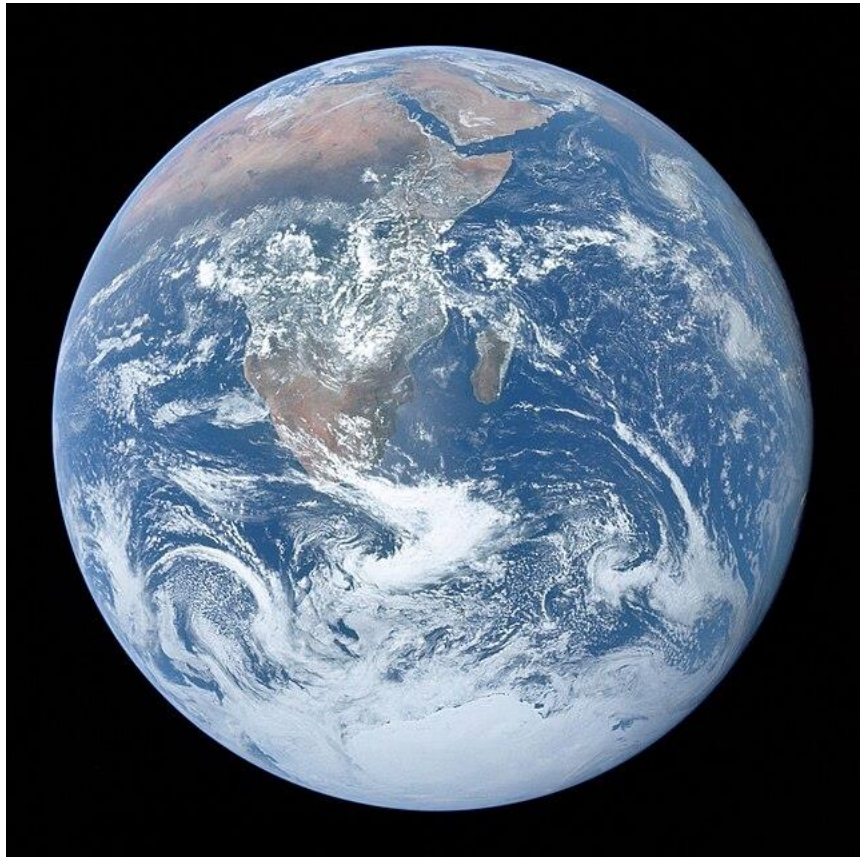

- É o terceiro planeta do Sistema Solar.
- Tem apenas um satélite natural, a Lua.
- Coberto por 70% de água é chamado de “Planeta Azul”.
- É a nossa casa

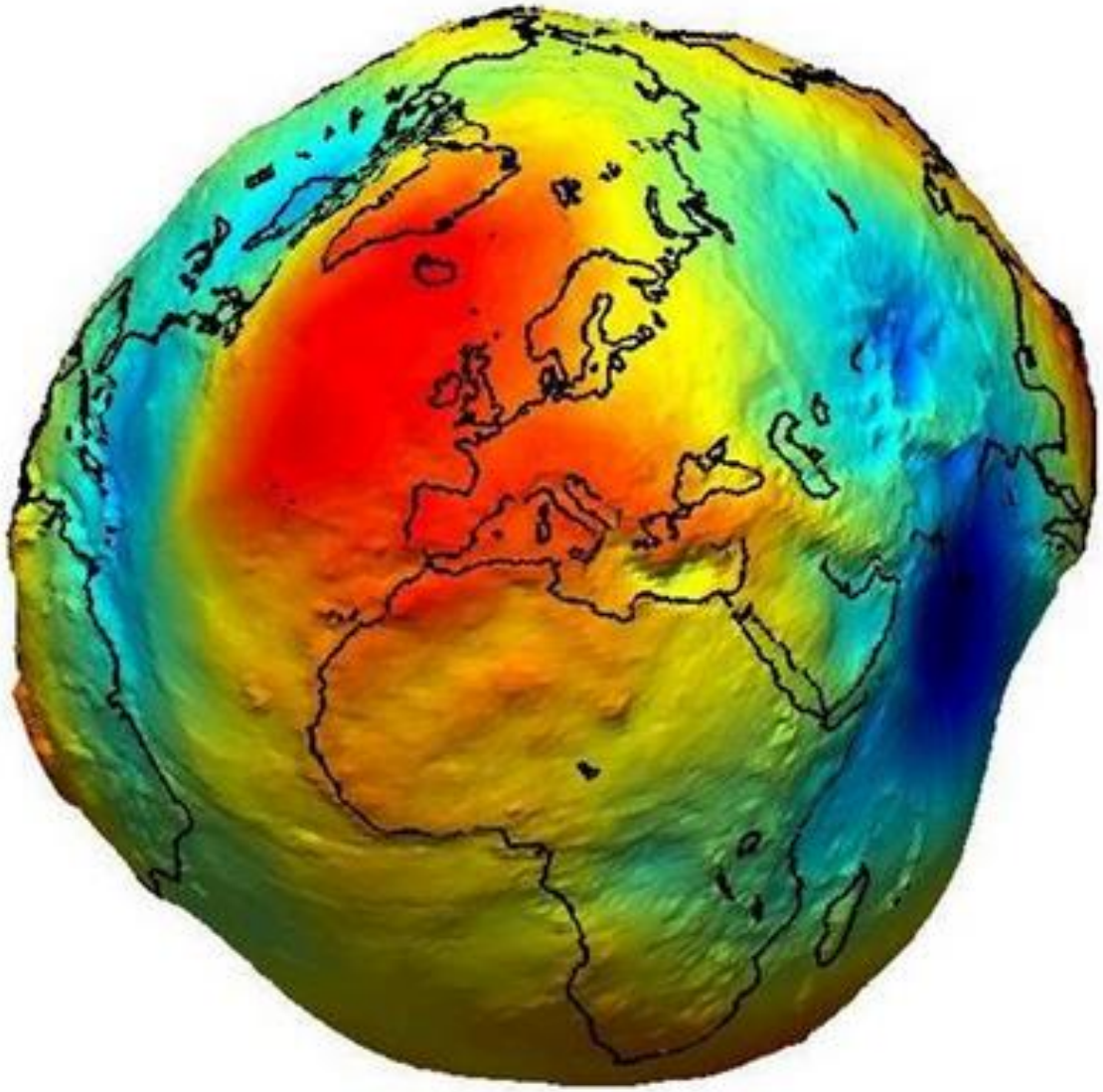

A Terra não é redonda.
Ela é uma **Geóide**

Terra por dentro

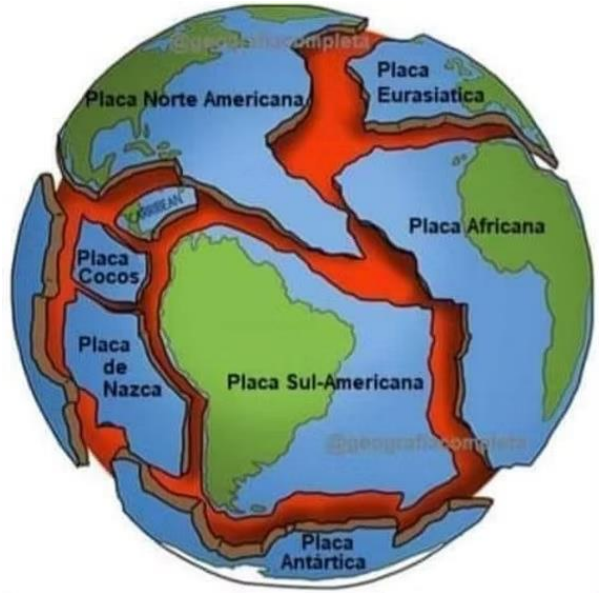

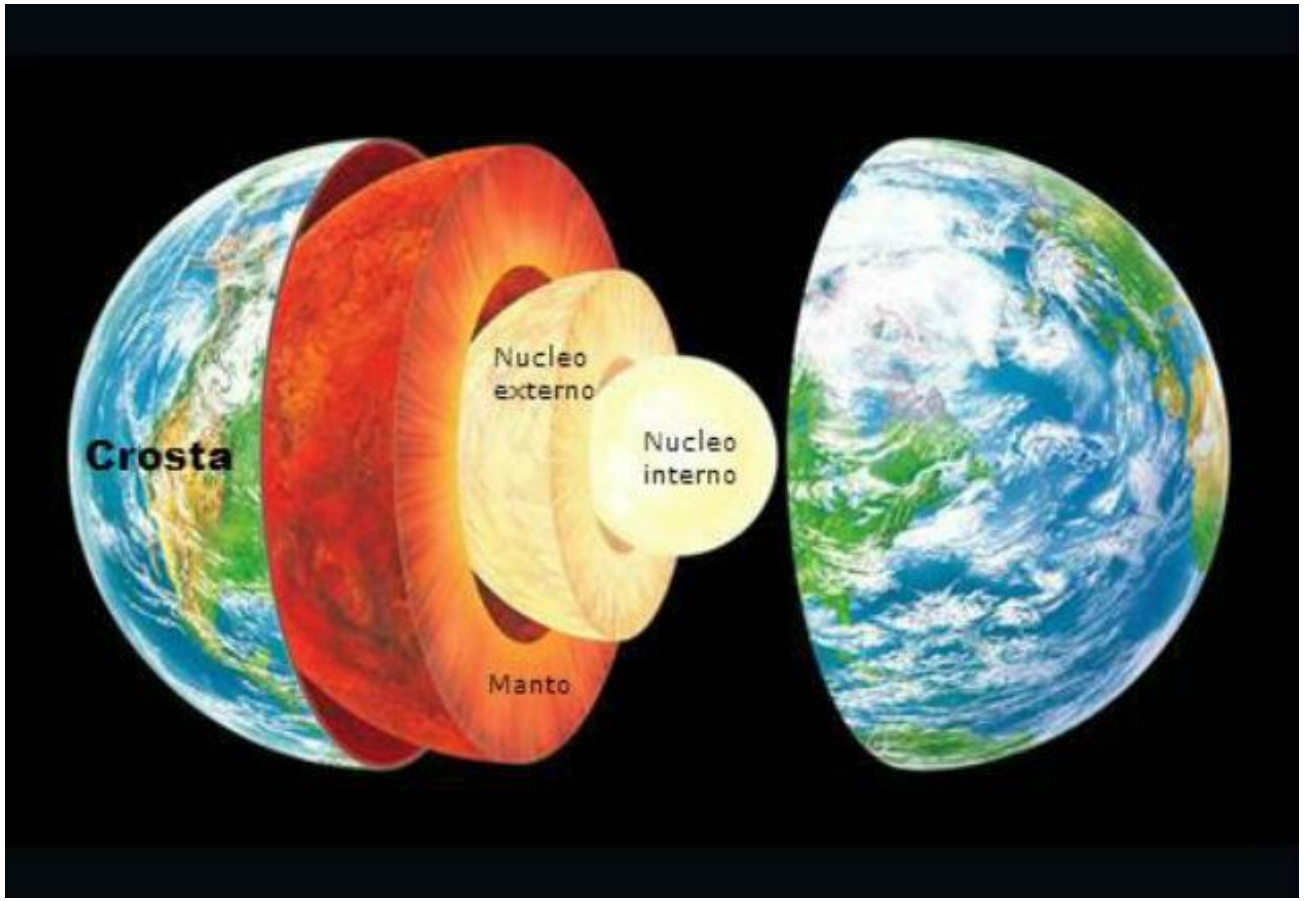

interior da Terra

- Formado há cerca de 4,5 bilhões de anos.
- Formado por múltiplas camadas. A mais interna (núcelo interno) é sólido devido a pressão, e feita de Ferro e Níquel.
- O magma do manto, quando flora na superfície (de vulcões por exemplo) é chamado de lava.

A Terra representada no Mapa Mundi

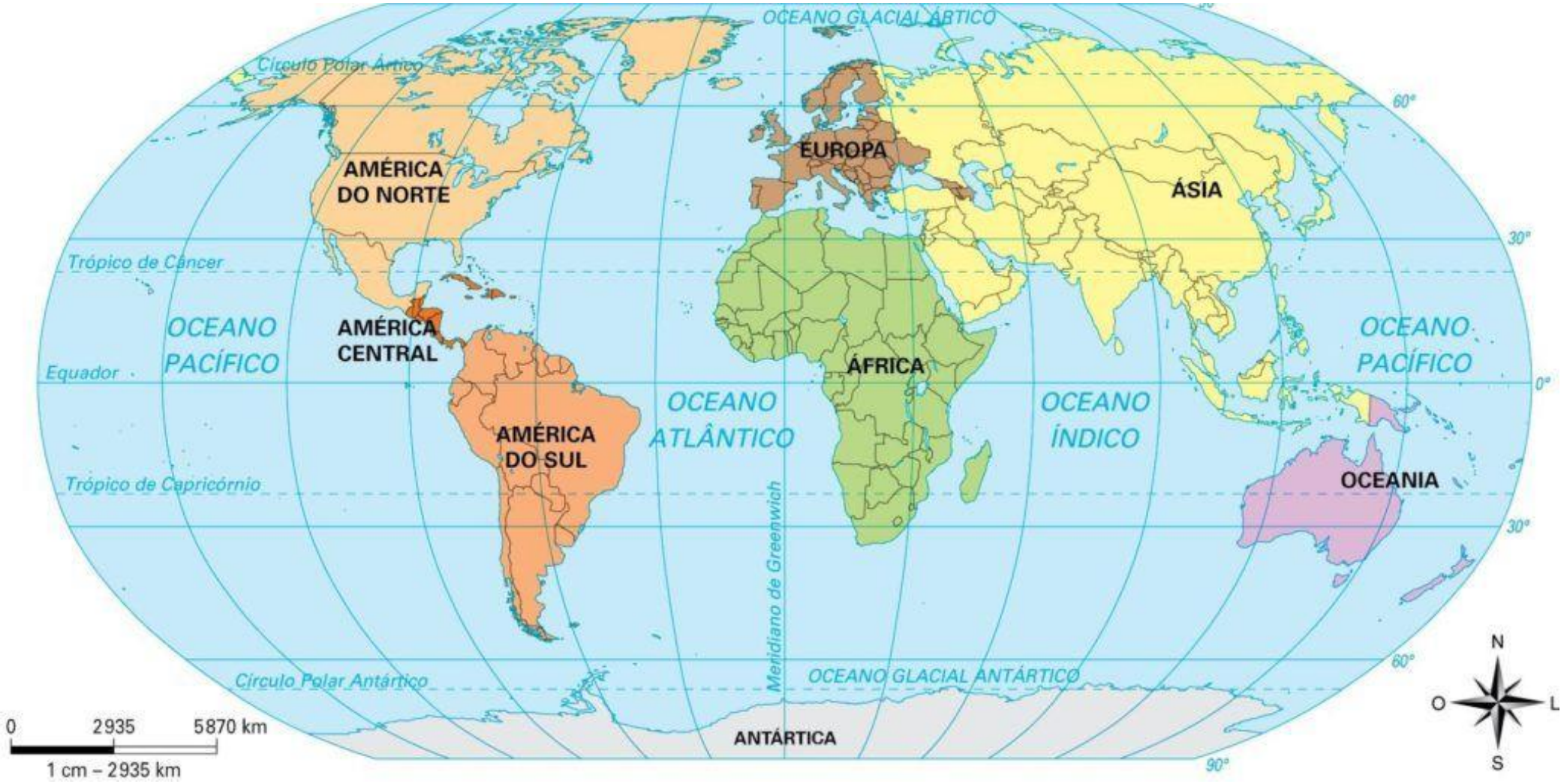

Como nos Orientamos na Terra

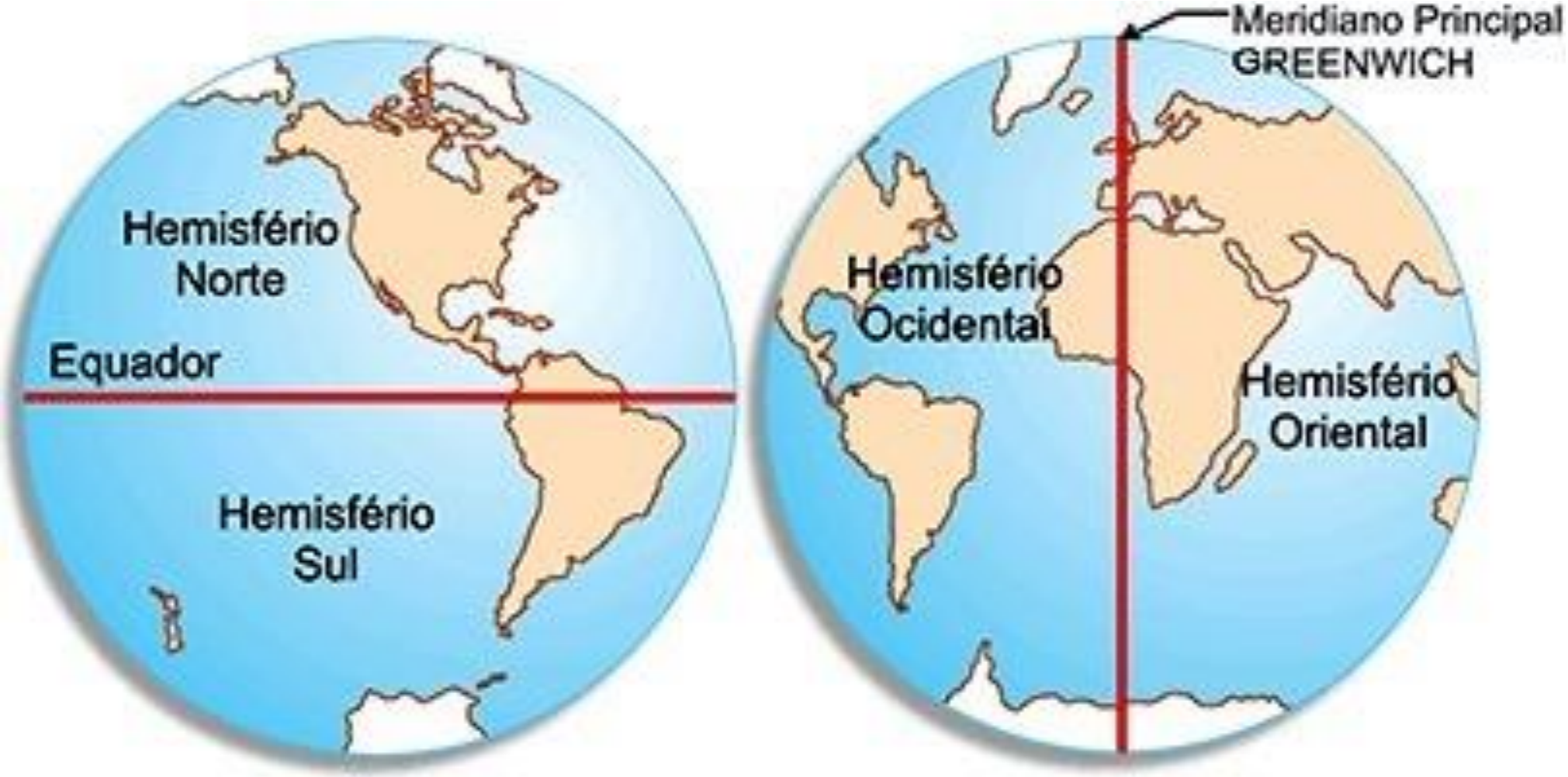

Movimentos da Terra

- A Terra tem mais de uma dezena de movimentos.

- Dois deles são os mais importantes para nós. A **Rotação** e a **Translação**.

Rotação e Fusos Horários

Rotação

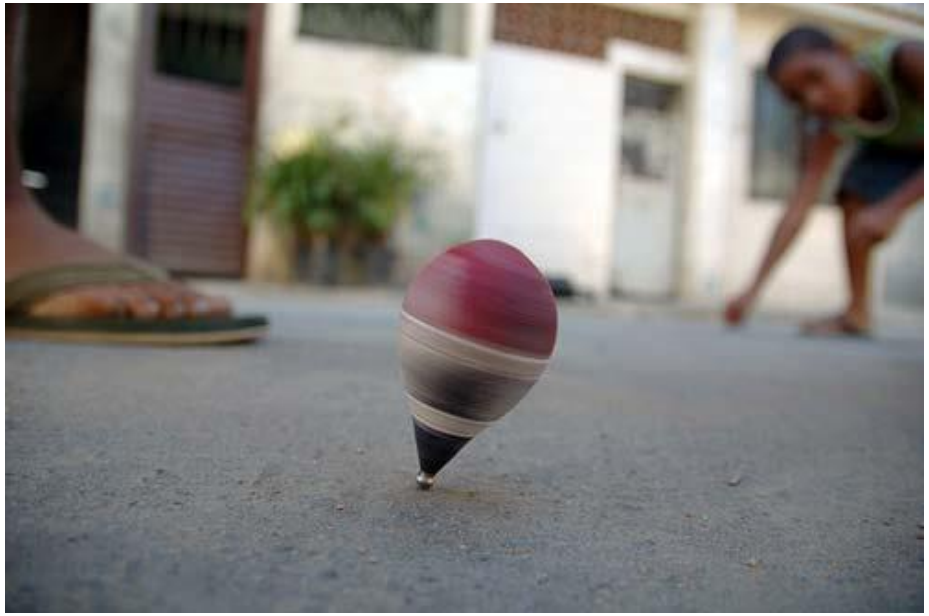

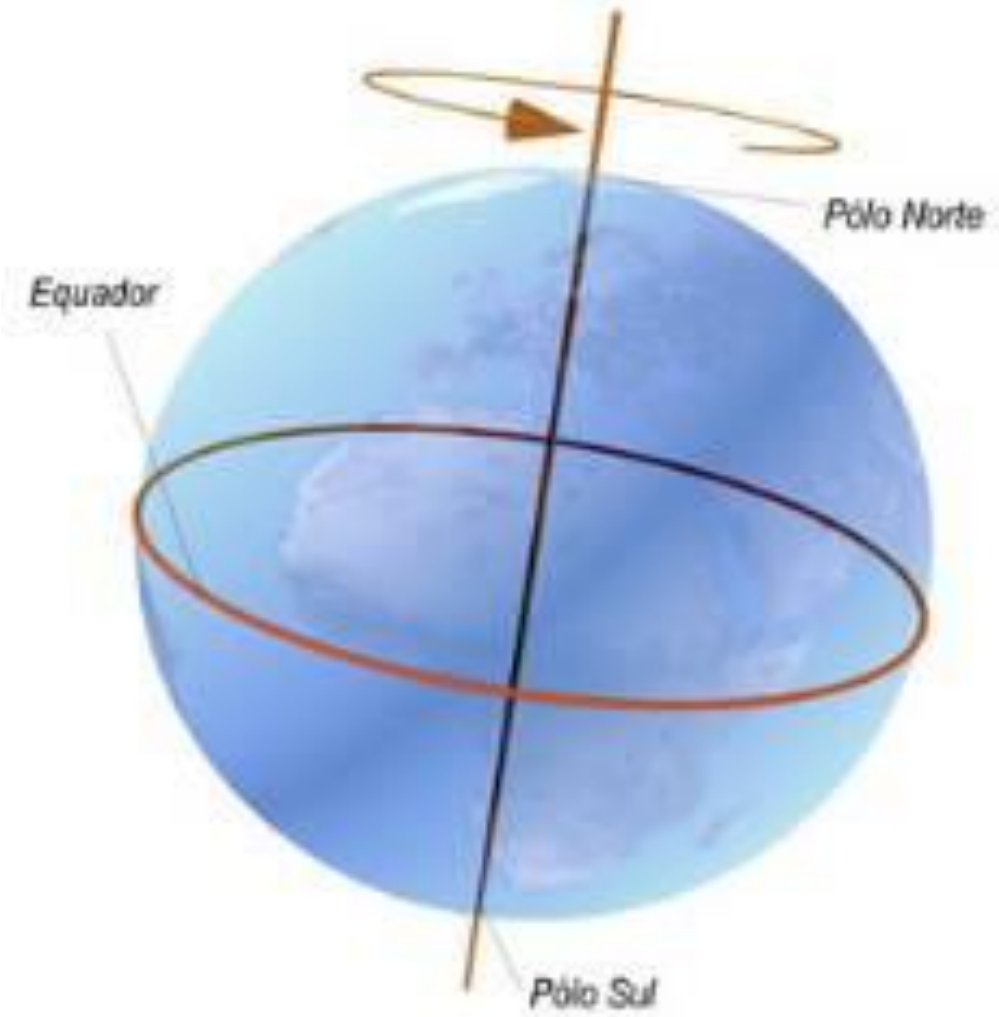

- É o movimento no próprio eixo.

Rotação

- Esse movimento ocorre no sentido anti-horário.
- Ele demora 23 horas, 56 minutos e 4 segundos para concluir uma rotação completa.
- Chamamos uma rotação completa de **um dia.**

Fusos Horários

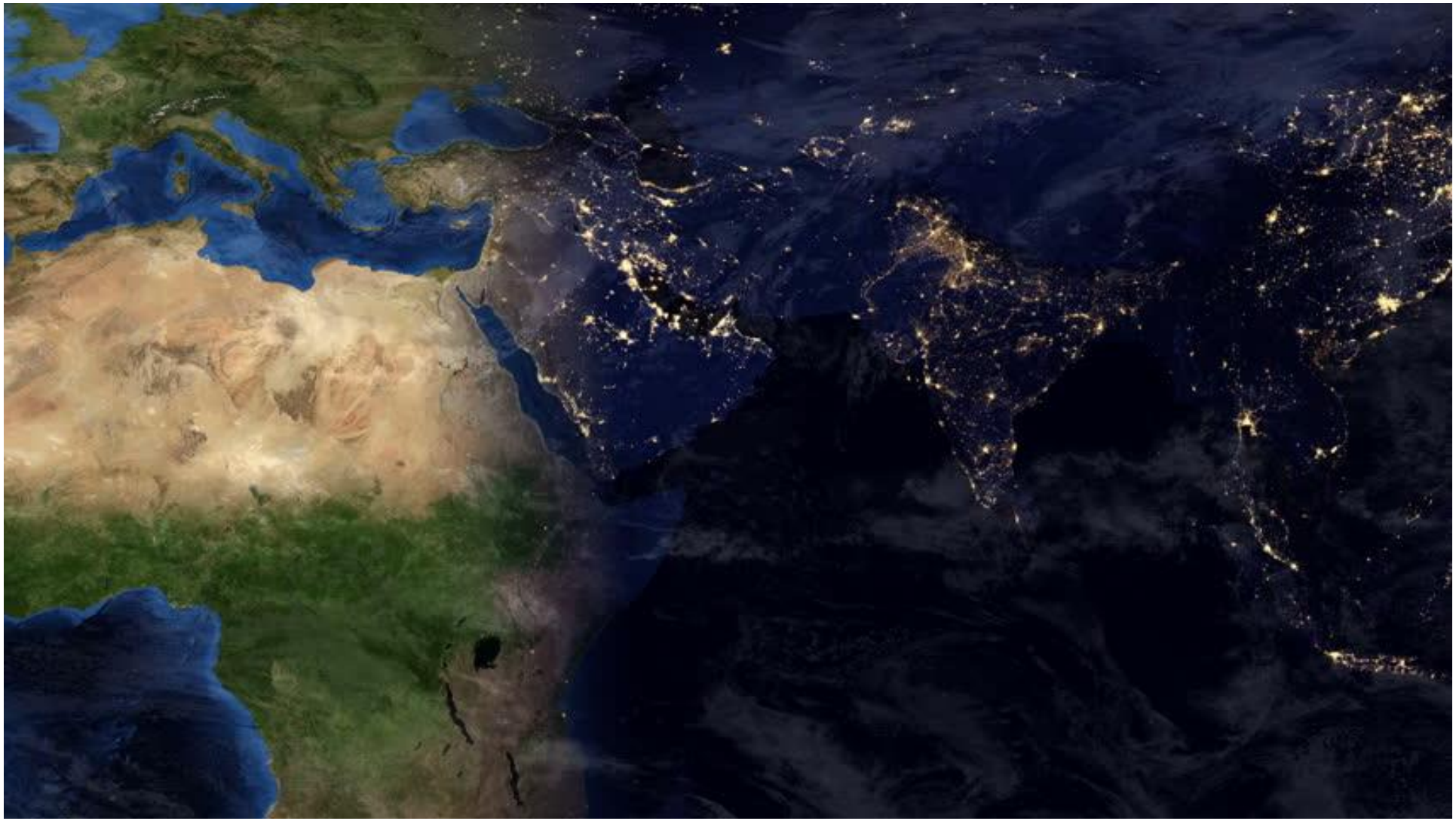

- A Terra por ser esférica possui 360°. O dia tem +-24 horas.
- Então, dividimos essas 24h em 24 espaços, totalizando 24 espaços de 15°. Logo, cada 15° representa uma hora.
- A partir daí se instituiu o sistema de fusos horários.

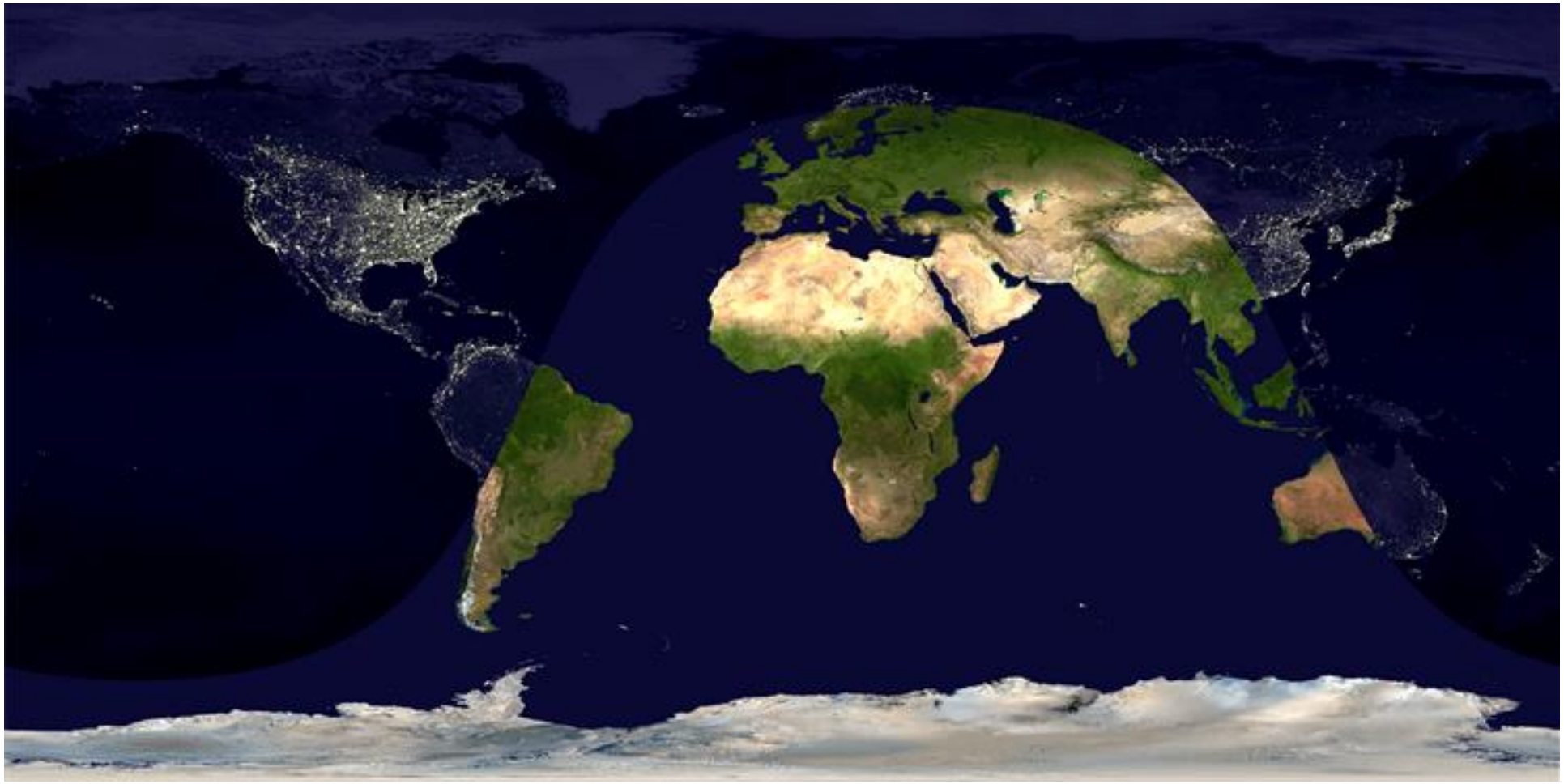

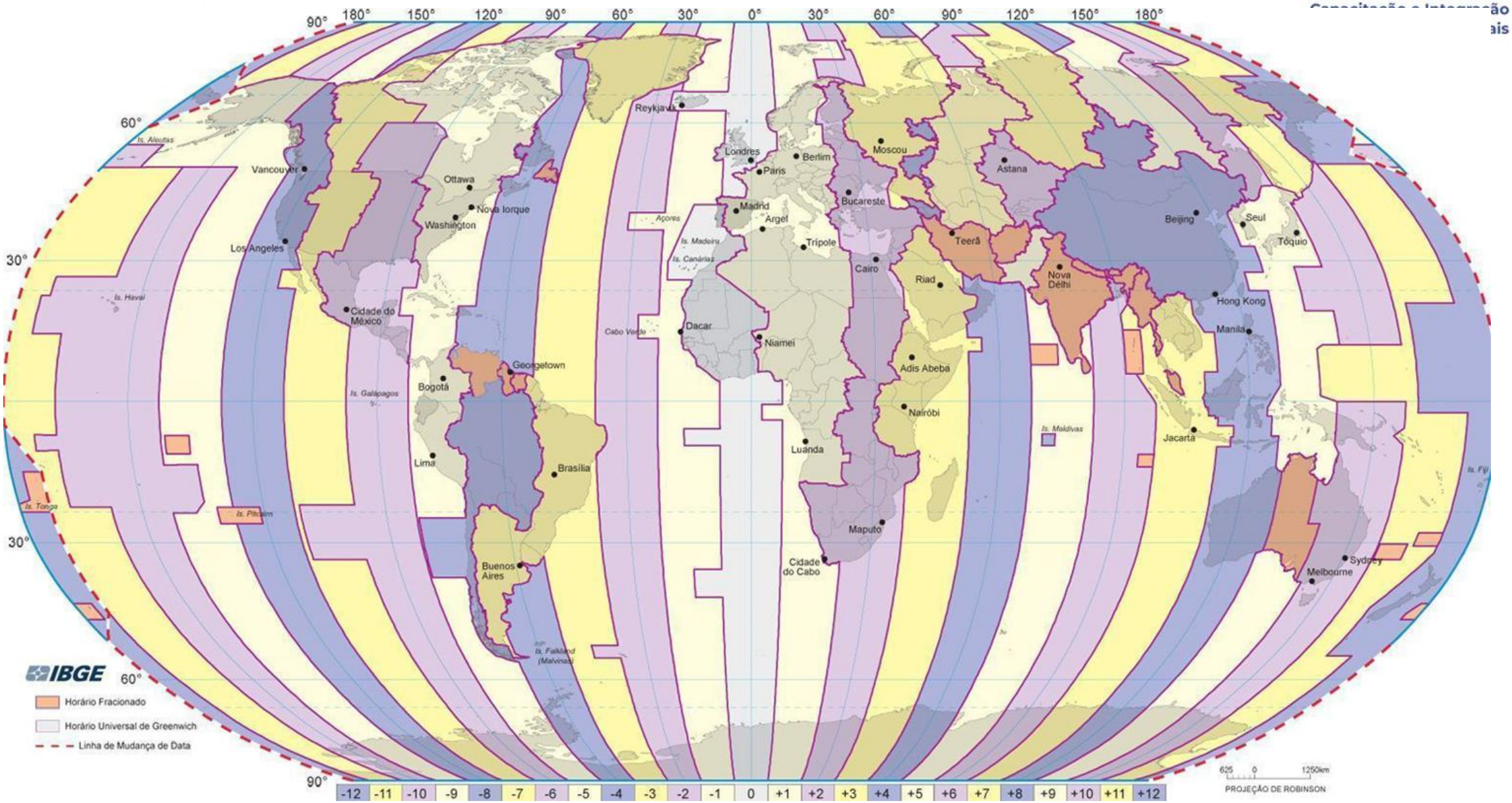
IBGE
Horário Fracionado
Horário Universal de Greenwich
Linha de Mudança de Data
-12 -11 -10 -9 -8 -7 -6 -5 -4 -3 -2 -1 0 +1 +2 +3 +4 +5 +6 +7 +8 +9 +10 +11 +12
PROJEÇÃO DE ROBINSON
Vancouver
Ottawa
Nova Iorque
Washington
Los Angeles
Cidade do México
Bogotá
Lima
Brasília
Georgetown
Buenos Aires
Reykjavik
Londres
Paris
Berlim
Madrid
Argel
Tripole
Dacar
Niamei
Cairo
Luanda
Cidade do Cabo
Maputo
Nairóbi
Adis Abeba
Riad
Teerã
Moscou
Bucareste
Astana
Nova Délhi
Beijing
Seul
Tóquio
Hong Kong
Manila
Jacarta
Sydney
Melbourne

Fuso Horário no Brasil

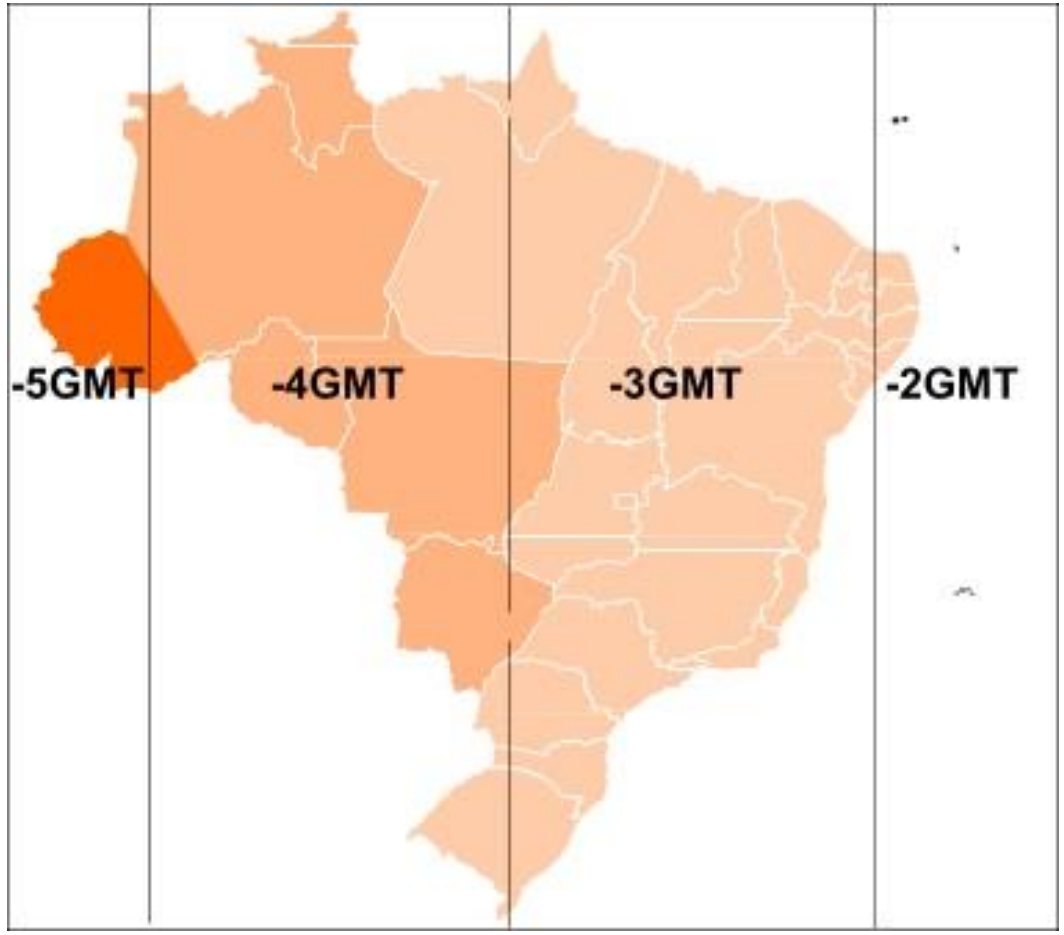

Movimento de Translação ou Revolução

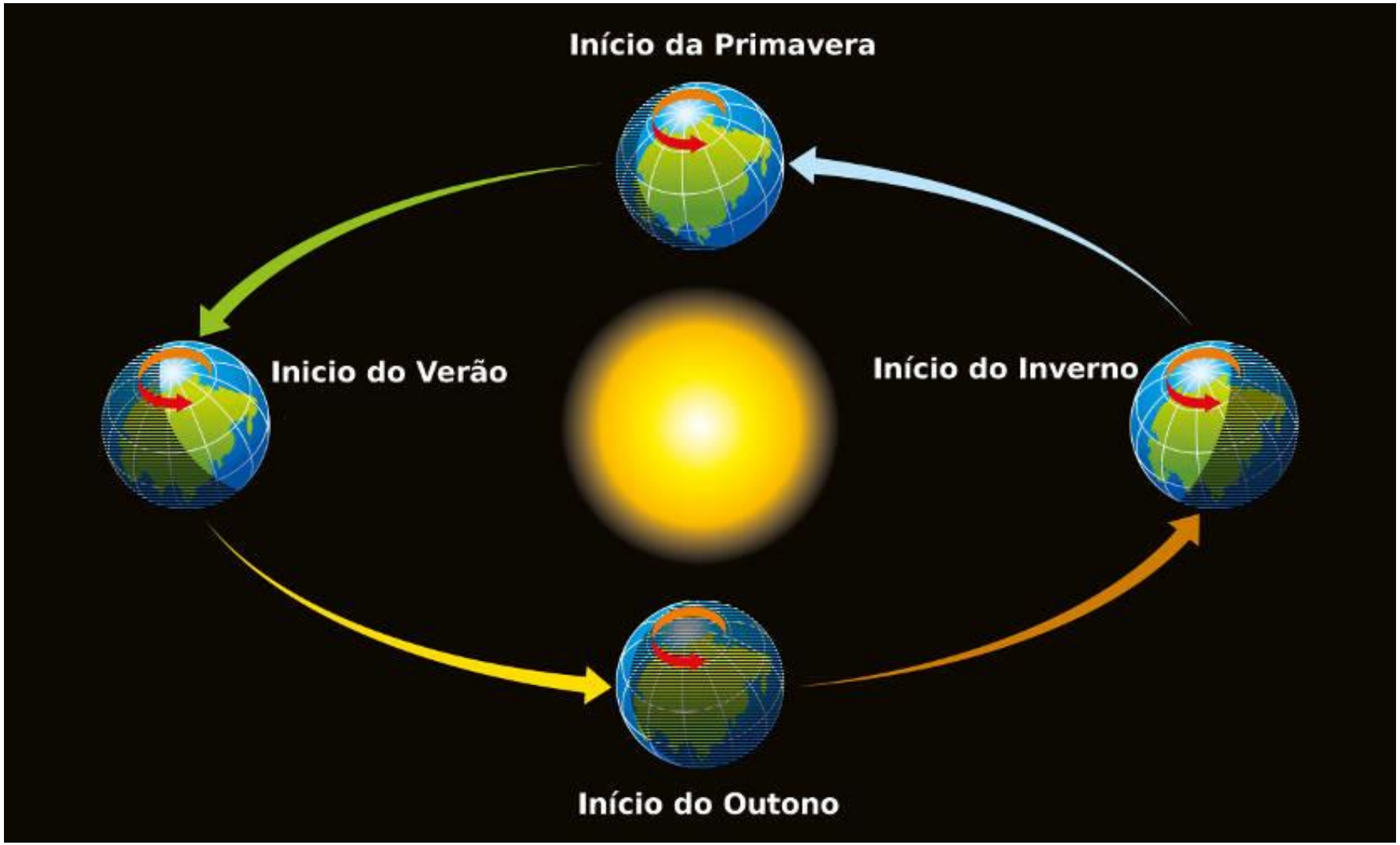
Início da Primavera
Inicio do Verão
Início do Inverno
Início do Outono

Ano

- Esse movimento dura 365 dias, 5 horas, 48 minutos e 48 segundos para ser completo.

- Esse número é arredondado para 365 dias (o chamado Ano). A cada 4 anos, 1 deles tem 366 dias (o **ano bissexto**) para fechar a conta.

- Esse dia extra é o 29 de Fevereiro.

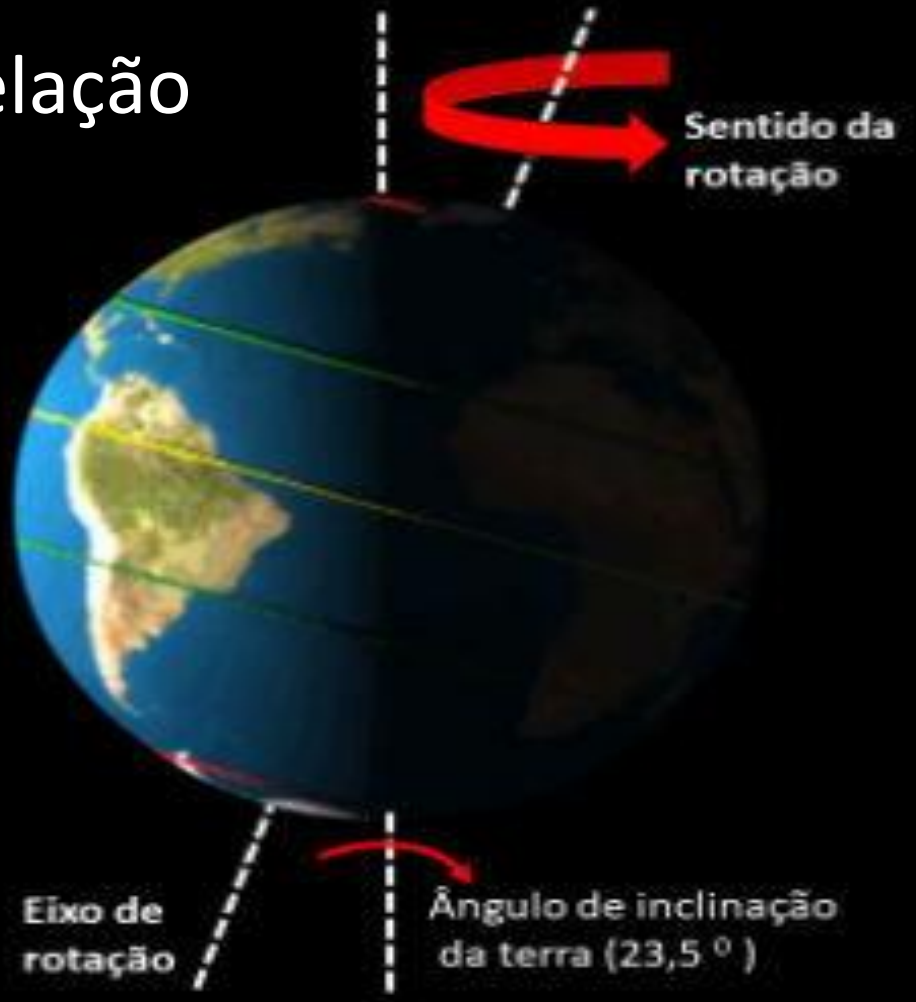

Inclinação da Terra em relação ao Sol: **23,5 graus.**

Inclinação da Terra e Estações do Ano

- Graças a inclinação da Terra em relação ao Sol, sempre que temos uma estação do ano em um hemisfério (Norte ou Sul) temos a estação inversa no outro.

- Assim, se é Verão no Norte é Inverno no Sul. Se é Outono no Sul, é Primavera no Norte.

Inclinação da Terra

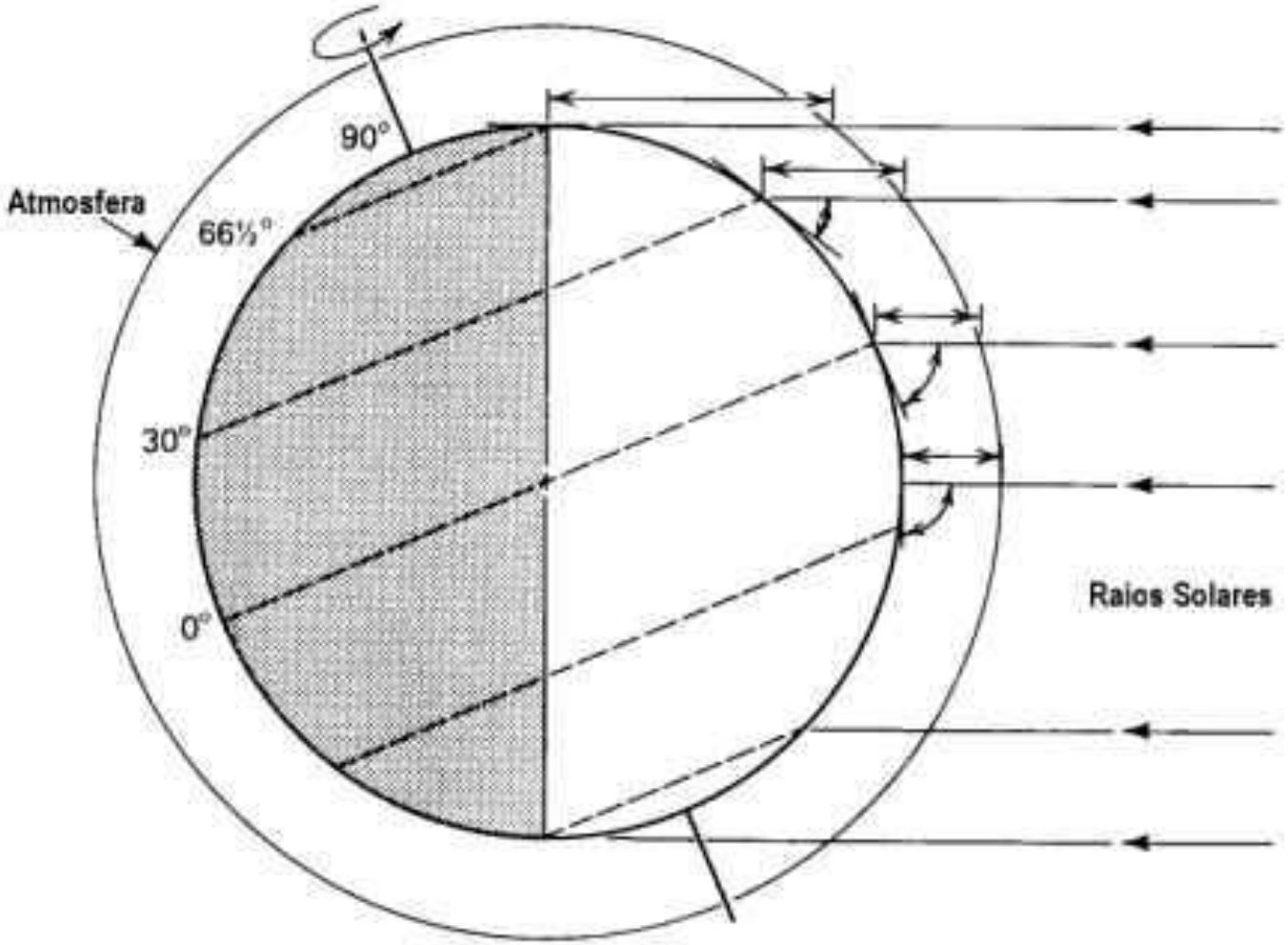

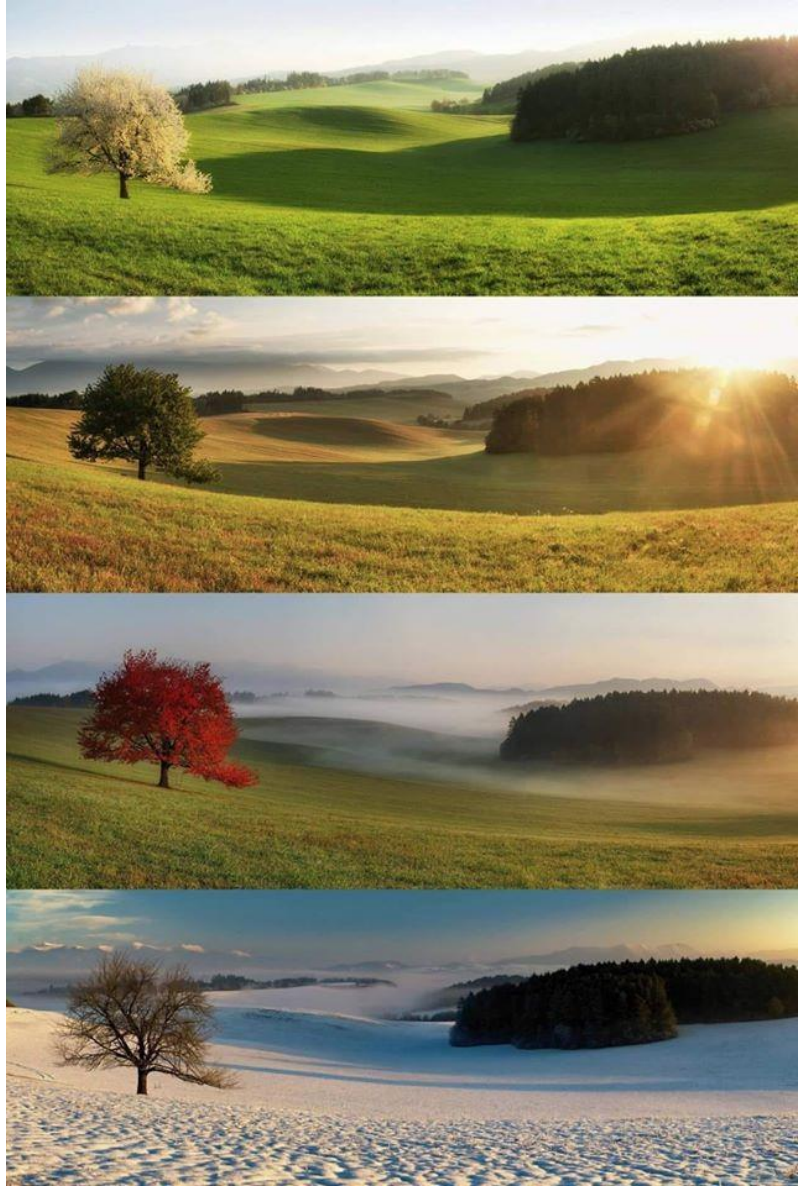

Solstícios e Equinócios

- **Solstício**: O dia do ano com mais horas de luz (fotoperíodo) em um hemisfério, e mais horas de escuridão no outro, o que significa o “dia mais longo” e o “dia mais curto”. Existem dois por ano, que dão início ao Verão e Inverno, alternados.

- **Equinócio**: O dia do ano em que existe um equilíbrio entre a duração do sol e escuridão em ambos hemisférios, no qual a duração do dia é igual a da noite. Existem dois por ano, que inicia o Outono e Primavera, alternados.

O Solstício de Inverno no hemisfério Norte é no dia 21 de Dezembro…

O momento em que o Hemisfério Norte tem menos horas de claridade.

Qual é a data celebrativa que temos próxima desse dia?

Um exercício

Uma estudante de ensino médio realizou um intercâmbio para aprimorar seus conhecimentos de língua estrangeira, no caso, o italiano. Depois de cinco meses na Itália, a mesma estudante retornou ao Brasil em voo que saiu de Roma às 5 horas (hora local) do dia 25 de agosto de 2010. Após 14 horas de voo, o avião aterrizou no aeroporto de Rio Branco-AC, local de residência da estudante. Considerando-se os diferentes fusos horários, o horário (hora local) de chegada da estudante a Rio Branco-AC foi

A) 11 horas.
B) 14 horas.
C) 15 horas.
D) 17 horas.
E) 19 horas.

PCILS

Programa de **Capacitação e Integração de Lideranças Sociais**

Realização:

PECEP pré-vestibular social

Patrocínio:

Rio PREFEITURA | INTEGRAÇÃO METROPOLITANA

integra.Rio